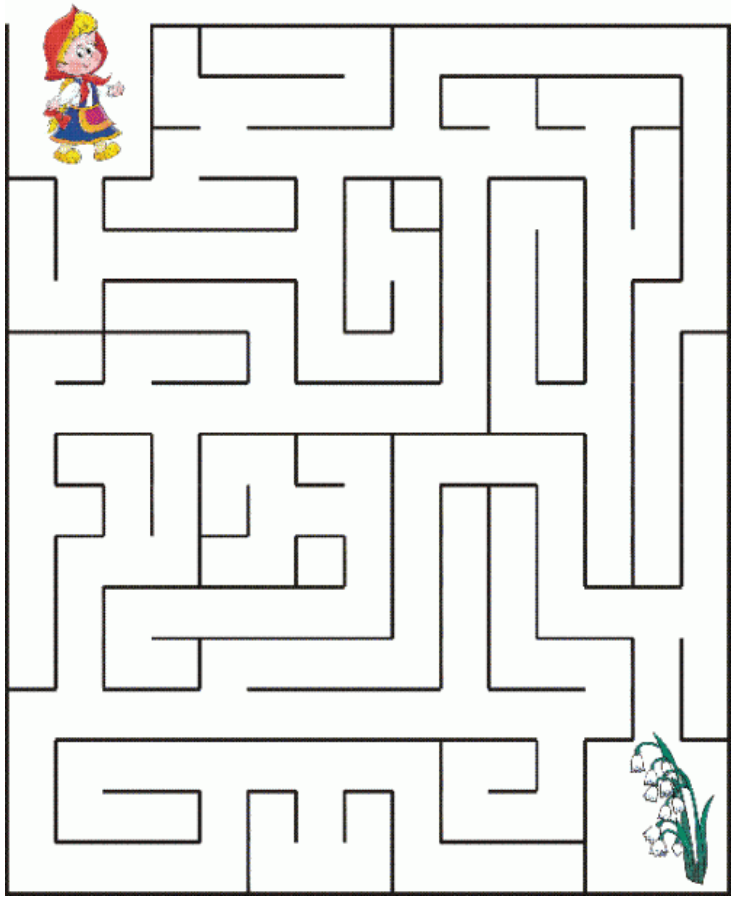

Помогни и на Мими да дојде до цвеќето. Колку свртувања под прав агол направи?

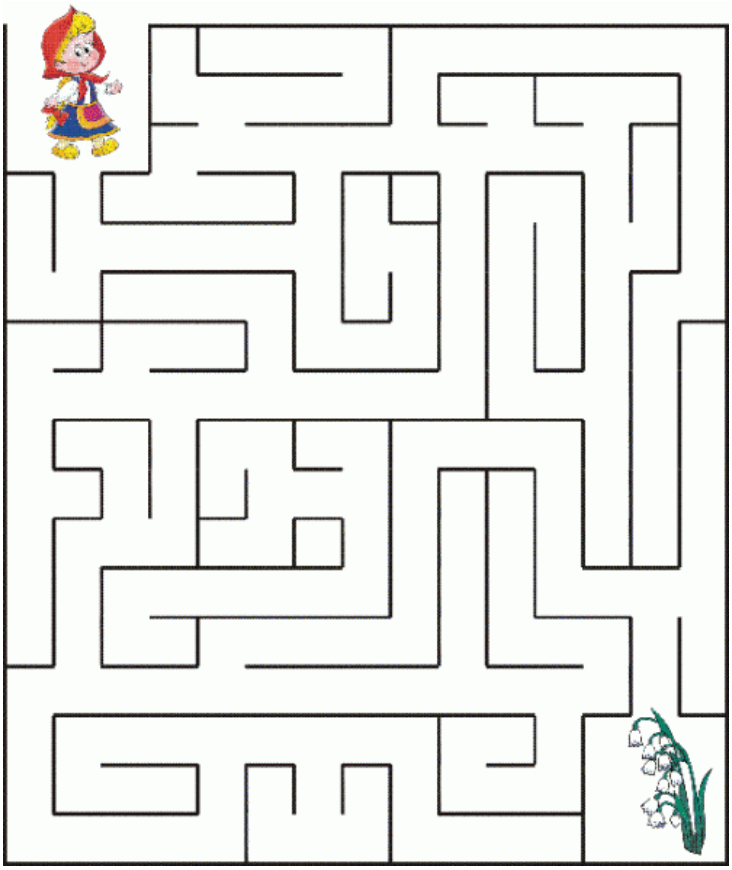

Помогни и на Мими да дојде до цвеќето. Колку свртувања под прав агол направи?

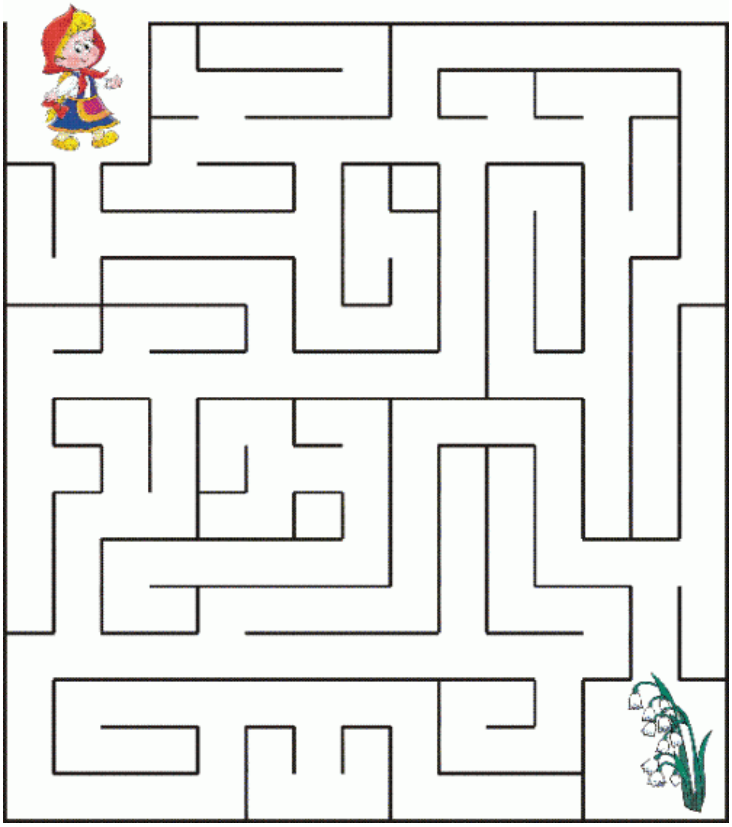

Помогни и на Мими да дојде до цвеќето. Колку свртувања под прав агол направи?

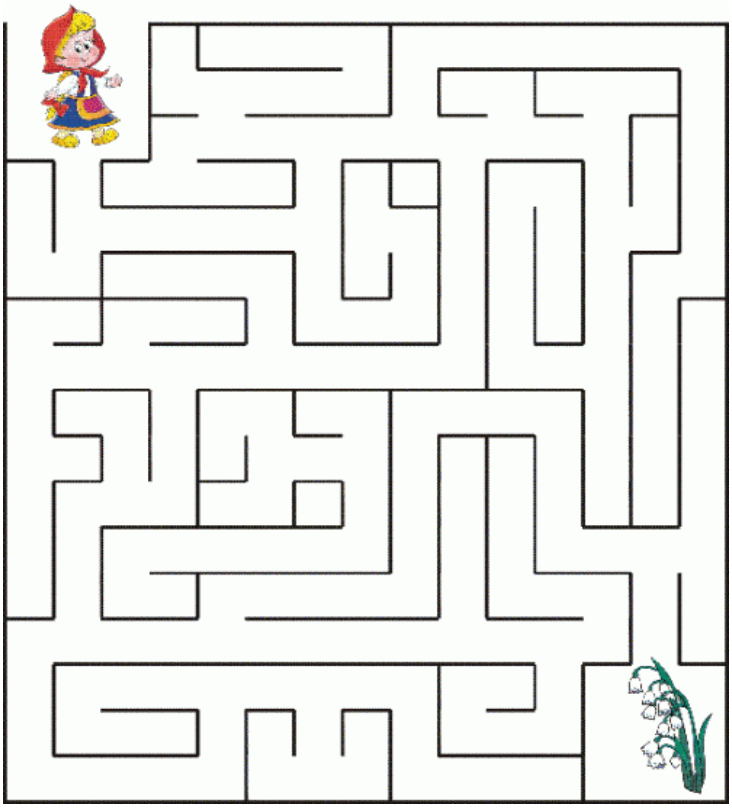

Помогни и на Мими да дојде до цвеќето. Колку свртувања под прав агол направи?